かがみのみえかた。

それぞれどのようにかがみにうつるでしょう。
１～４からえらんで〇をつけましょう。

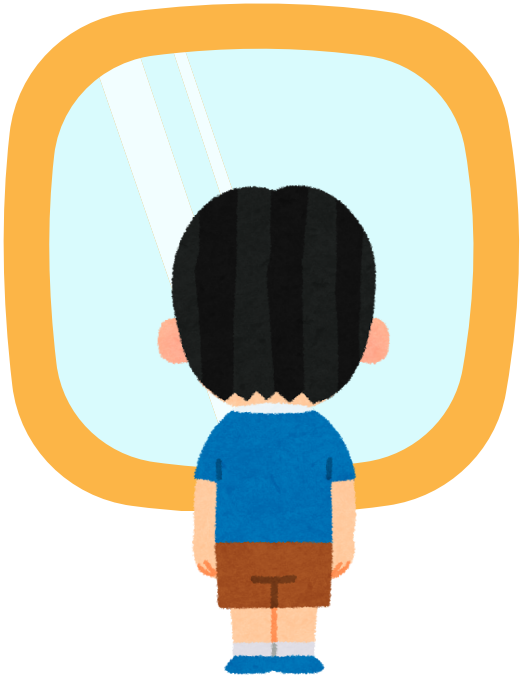

1
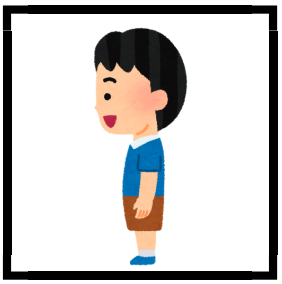

2
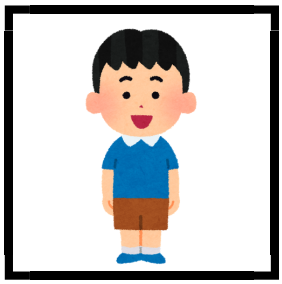

3
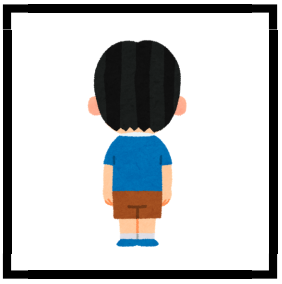

4
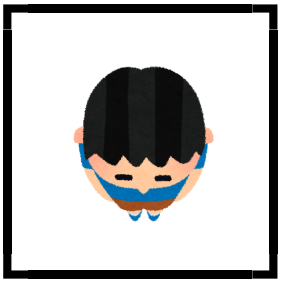

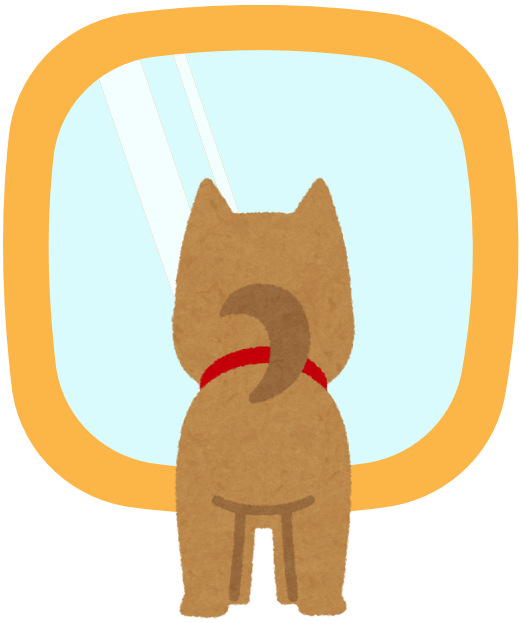

1
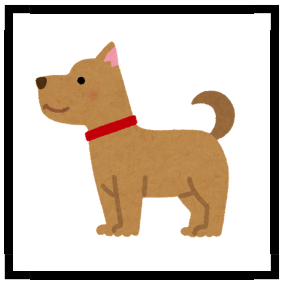

2
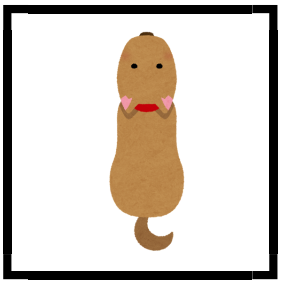

3
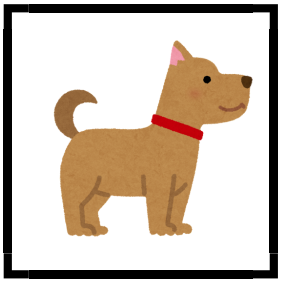

4
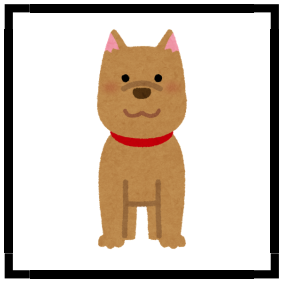

©DUCK Academy
print.duck-kids.com　このプリントは無料でダウンロードできます。

かがみのみえかた。

それぞれどのようにかがみにうつるでしょう。
１～４からえらんで〇をつけましょう。

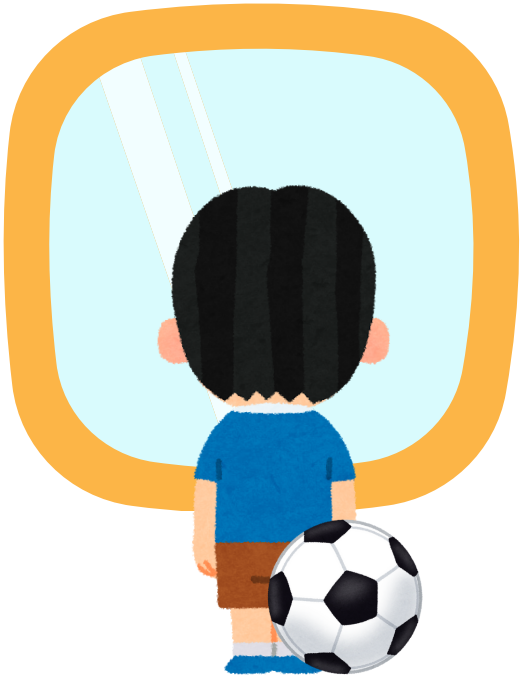

1

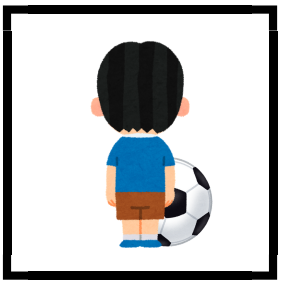

2

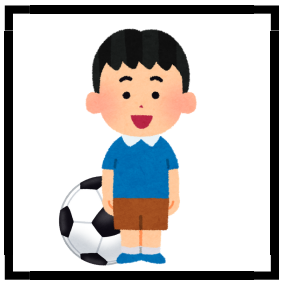

3

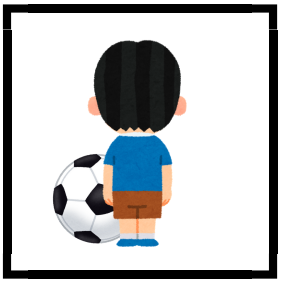

4

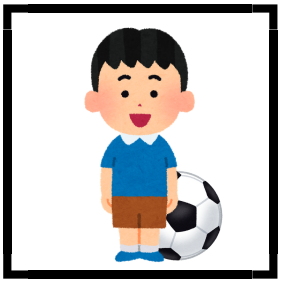

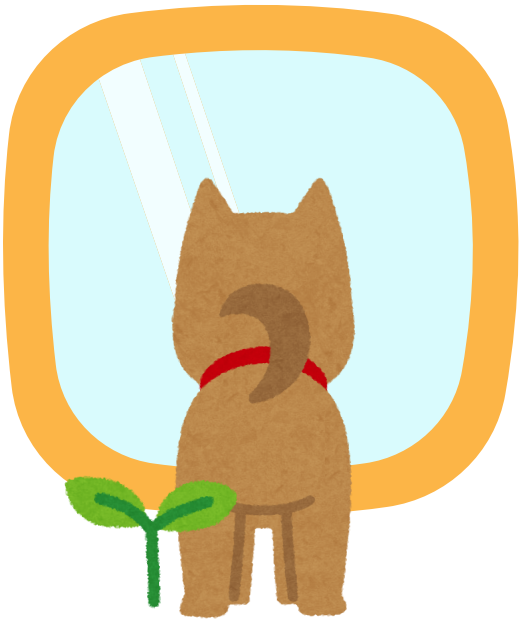

1

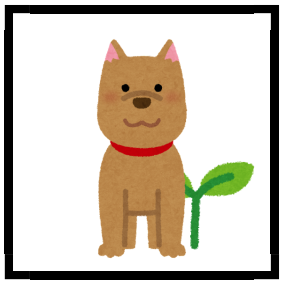

2

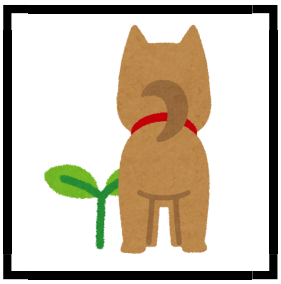

3

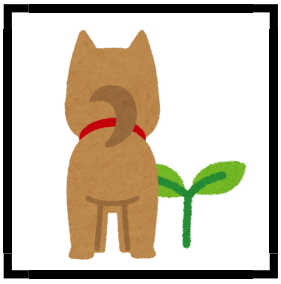

4

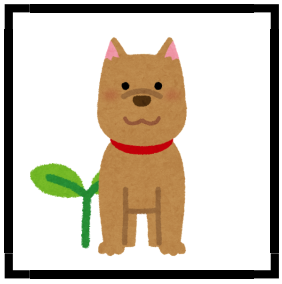

©DUCK Academy
print.duck-kids.com　このプリントは無料でダウンロードできます。

かがみのみえかた。

それぞれどのようにかがみにうつるでしょう。
１～４からえらんで〇をつけましょう。

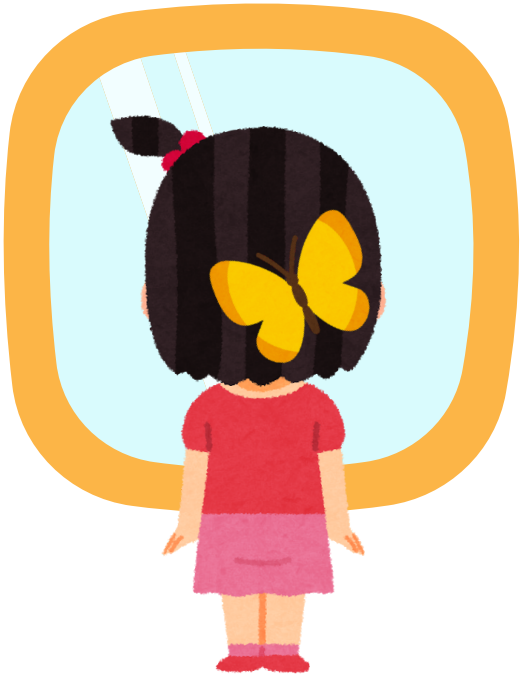

1
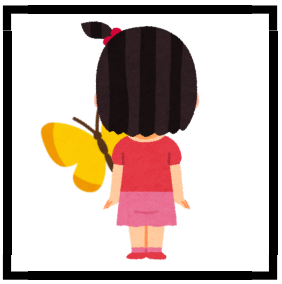

2
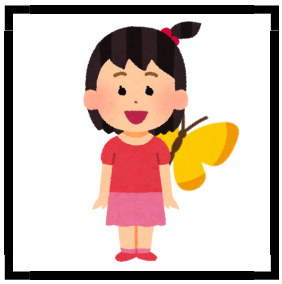

3
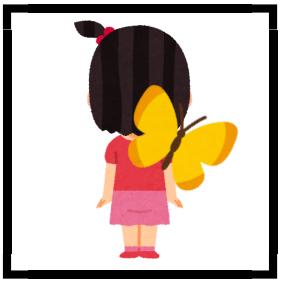

4
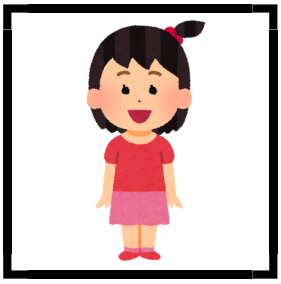

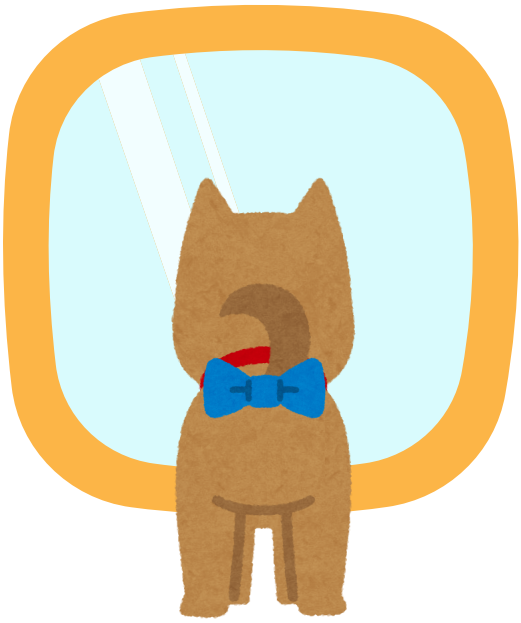

1
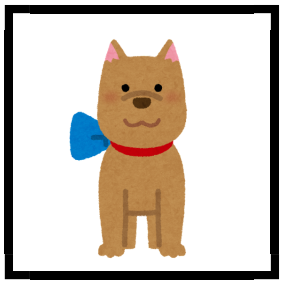

2
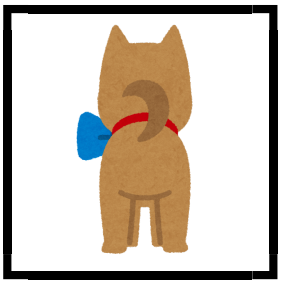

3
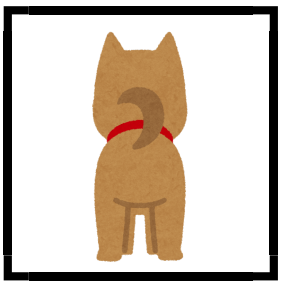

4
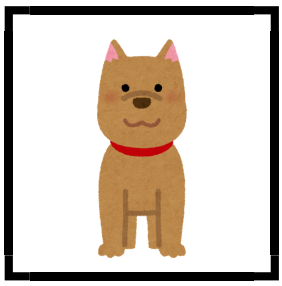

©DUCK Academy
print.duck-kids.com　このプリントは無料でダウンロードできます。